CENTRALNA KOMISJA EGZAMINACYJNA

Arkusz zawiera informacje prawnie chronione do momentu rozpoczęcia egzaminu.

MMA 2016

UZUPEŁNIA ZDAJĄCY

KOD

PESEL

miejsce na naklejkę

dysleksja

EGZAMIN MATURALNY Z MATEMATYKI

POZIOM ROZSZERZONY

DATA: **3 czerwca 2016 r.**

GODZINA ROZPOCZĘCIA: **14:00**

CZAS PRACY: **180 minut**

LICZBA PUNKTÓW DO UZYSKANIA: **50**

Instrukcja dla zdającego

1. Sprawdź, czy arkusz egzaminacyjny zawiera 22 strony (zadania 1–17). Ewentualny brak zgłoś przewodniczącemu zespołu nadzorującego egzamin.
2. Rozwiązania zadań i odpowiedzi wpisuj w miejscu na to przeznaczonym.
3. Odpowiedzi do zadań zamkniętych (1–5) zaznacz na karcie odpowiedzi, w części karty przeznaczonej dla zdającego. Zamaluj ■ pola do tego przeznaczone. Błędne zaznaczenie otocz kółkiem ◉ i zaznacz właściwe.
4. W zadaniach kodowanych (6–7) wpisz właściwe cyfry w kratkach umieszczonych pod treścią zadania.
5. Pamiętaj, że pominięcie argumentacji lub istotnych obliczeń w rozwiązaniu zadania otwartego (8–17) może spowodować, że za to rozwiązanie nie otrzymasz pełnej liczby punktów.
6. Pisz czytelnie i używaj tylko długopisu lub pióra z czarnym tuszem lub atramentem.
7. Nie używaj korektora, a błędne zapisy wyraźnie przekreśl.
8. Pamiętaj, że zapisy w brudnopisie nie będą oceniane.
9. Możesz korzystać z zestawu wzorów matematycznych, cyrkla i linijki oraz kalkulatora prostego.
10. Na tej stronie oraz na karcie odpowiedzi wpisz swój numer PESEL i przyklej naklejkę z kodem.
11. Nie wpisuj żadnych znaków w części przeznaczonej dla egzaminatora.

MMA-R1_1P-163

Więcej arkuszy znajdziesz na stronie: arkusze.pl

Układ graficzny
© CKE 2015

MMA 2016

W zadaniach od 1. do 5. wybierz i zaznacz na karcie odpowiedzi poprawną odpowiedź.

Zadanie 1. (0–1)

Funkcja f określona jest wzorem $f(x)=\left|3+5^{3-x}\right|-1$ dla każdej liczby rzeczywistej. Zbiorem wartości funkcji f jest

A. $(2,+\infty)$ **B.** $\langle 1,3\rangle$ **C.** $\langle -1,+\infty)$ **D.** $(0,+\infty)$

Zadanie 2. (0–1)

Wartość wyrażenia $\sin^2 75^\circ-\cos^2 75^\circ$ jest równa

A. $-\frac{1}{2}$ **B.** $\frac{1}{2}$ **C.** $-\frac{\sqrt{3}}{2}$ **D.** $\frac{\sqrt{3}}{2}$

Zadanie 3.

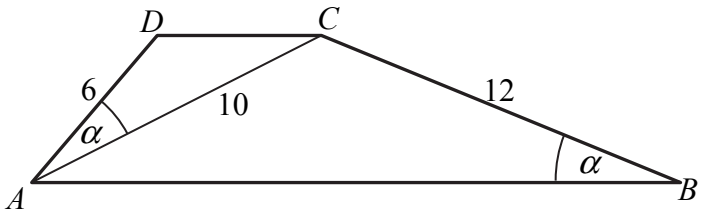

(0–1)

W trapezie $ABCD$ o podstawach AB i CD dane są: $|AD|=6$, $|BC|=12$, $|AC|=10$ oraz $|\sphericalangle ABC|=|\sphericalangle CAD|$ (zobacz rysunek).

Wówczas długość podstawy AB tego trapezu jest równa

A. $|AB|=18$ **B.** $|AB|=20$ **C.** $|AB|=22$ **D.** $|AB|=24$

Zadanie 4. (0–1)

W ostrosłupie prawidłowym czworokątnym wszystkie krawędzie mają jednakową długość. Wynika stąd, że cosinus kąta nachylenia ściany bocznej do płaszczyzny podstawy tego ostrosłupa jest równy

A. $\frac{\sqrt{3}}{3}$ **B.** $\frac{\sqrt{3}}{2}$ **C.** $\frac{1}{2}$ **D.** $\frac{1}{3}$

Zadanie 5. (0–1)

Granica $\lim\limits_{n\to\infty}\frac{-7n^3+3n}{1+2n+3n^2+4n^5}$ jest równa

A. $-\infty$ **B.** $-\frac{7}{4}$ **C.** 0 **D.** $+\infty$

Więcej arkuszy znajdziesz na stronie: arkusze.pl

BRUDNOPIS *(nie podlega ocenie)*

Więcej arkuszy znajdziesz na stronie: arkusze.pl

Zadanie 6. (0–2)

Dany jest nieskończony ciąg geometryczny (a_n) określony dla $n \geq 1$, w którym iloraz jest równy pierwszemu wyrazowi, a suma wszystkich wyrazów tego ciągu jest równa 12. Oblicz pierwszy wyraz tego ciągu. Zakoduj kolejno pierwsze trzy cyfry po przecinku otrzymanego wyniku.

Zadanie 7. (0–2)

Dane są zdarzenia losowe $A, B \subset \Omega$ takie, że $P(A) = \frac{2}{7}$ i $P(A \cup B) = \frac{3}{5}$. Oblicz $P(B \setminus A)$, gdzie zdarzenie $B \setminus A$ oznacza różnicę zdarzeń B i A. Zakoduj kolejno pierwsze trzy cyfry po przecinku rozwinięcia dziesiętnego otrzymanego wyniku.

BRUDNOPIS *(nie podlega ocenie)*

Więcej arkuszy znajdziesz na stronie: arkusze.pl

Zadanie 8. (0–4)

Wykaż, że dla $a, b, c, d > 0$ prawdziwa jest nierówność $\sqrt{a+b} \cdot \sqrt{c+d} \geq \sqrt{ac} + \sqrt{bd}$.

Więcej arkuszy znajdziesz na stronie: arkusze.pl

Zadanie 9. (0–4)

Rozwiąż nierówność $\left|x^2 - 3x + 2\right| \geq \left|x - 1\right|$.

Więcej arkuszy znajdziesz na stronie: arkusze.pl

Więcej arkuszy znajdziesz na stronie: arkusze.pl

Odpowiedź: ..... .

Zadanie 10. (0–3)

Dany jest ciąg (a_n) określony dla każdej liczby całkowitej $n \geq 1$, w którym $a_4 = 4$ oraz dla każdej liczby $n \geq 1$ prawdziwa jest równość $a_{n+1} = a_n + n - 4$. Oblicz pierwszy wyraz ciągu (a_n) i ustal, czy ciąg ten jest malejący.

Więcej arkuszy znajdziesz na stronie: arkusze.pl

Więcej arkuszy znajdziesz na stronie: arkusze.pl

Odpowiedź: ..... .

Zadanie 11.

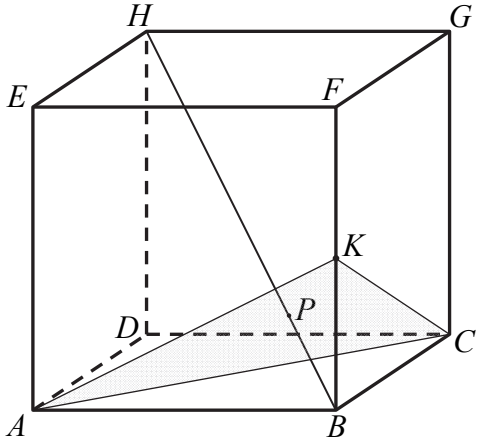

(0–3)

Dany jest sześcian *ABCDEFGH*. Przez wierzchołki *A* i *C* oraz środek *K* krawędzi *BF* poprowadzono płaszczyznę, która przecina przekątną *BH* w punkcie *P* (zobacz rysunek).

Wykaż, że $|BP| : |HP| = 1 : 3$.

Więcej arkuszy znajdziesz na stronie: arkusze.pl

Zadanie 12. (0–4)

Liczba m jest sumą odwrotności dwóch różnych pierwiastków równania

$$k^2x^2 + (k-1)x + 1 = 0 \text{, gdzie } k \neq 0 .$$

Wyznacz zbiór wartości funkcji określonej wzorem $f(x) = 2^m$.

Odpowiedź: ..... .

Więcej arkuszy znajdziesz na stronie: arkusze.pl

Zadanie 13. (0–3)

Rozwiąż nierówność $(2\sin x-3)(2\sin x+1)>0$ w przedziale $x\in(0,2\pi)$.

Więcej arkuszy znajdziesz na stronie: arkusze.pl

Więcej arkuszy znajdziesz na stronie: arkusze.pl

Odpowiedź: ..... .

Zadanie 14. (0–4)

W trójkącie prostokątnym stosunek różnicy długości przyprostokątnych do długości przeciwprostokątnej jest równy $\frac{1}{2}$. Oblicz cosinusy kątów ostrych tego trójkąta.

Więcej arkuszy znajdziesz na stronie: arkusze.pl

Więcej arkuszy znajdziesz na stronie: arkusze.pl

Odpowiedź: ..... .

Zadanie 15. (0–4)

Oblicz, ile jest wszystkich liczb naturalnych pięciocyfrowych, w których zapisie występują dokładnie trzy cyfry nieparzyste.

Więcej arkuszy znajdziesz na stronie: arkusze.pl

Więcej arkuszy znajdziesz na stronie: arkusze.pl

Odpowiedź: ..... .

Zadanie 16. (0–5)

Punkty $A=(-7,-2)$ i $B=(4,-7)$ są wierzchołkami podstawy trójkąta równoramiennego ABC, a wysokość opuszczona z wierzchołka A tego trójkąta zawiera się w prostej o równaniu $2x+19y+52=0$. Oblicz współrzędne wierzchołka C.

Więcej arkuszy znajdziesz na stronie: arkusze.pl

Więcej arkuszy znajdziesz na stronie: arkusze.pl

Odpowiedź: ..... .

Zadanie 17. (0–7)

Rozpatrujemy wszystkie walce, których pole powierzchni całkowitej jest równe 2π. Oblicz promień podstawy tego walca, który ma największą objętość. Podaj tę największą objętość.

Więcej arkuszy znajdziesz na stronie: arkusze.pl

Więcej arkuszy znajdziesz na stronie: arkusze.pl

Odpowiedź: ..... .

BRUDNOPIS ***(nie podlega ocenie)***

Więcej arkuszy znajdziesz na stronie: arkusze.pl